指示行動１

指示された通りに行動できるかをみる問題が2問出ます。うち１問を公開します。

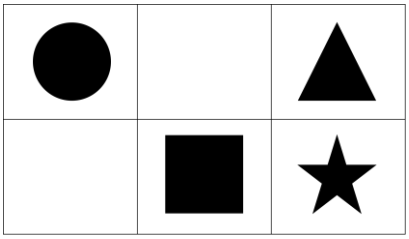

行動１

いろいろな形を枠の中に並べてもらいます。
並び方を言います。
下の真ん中に四角、右上に三角、左上に丸、右下に星を並べてください。

指示行動2

①

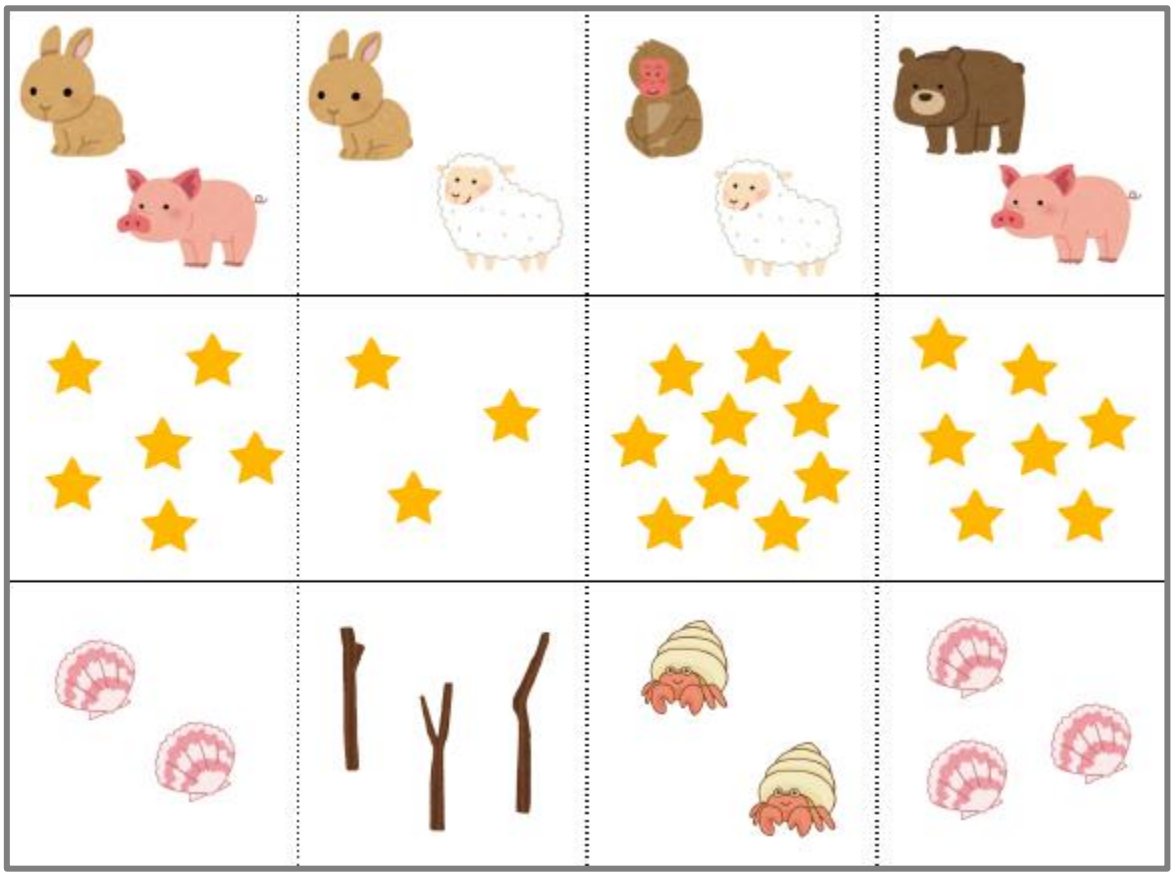

お話を聞いて、質問に答える問題です。

選択肢の中から、あてはまるものに ○ をつけていきます。

・問題文（例）

今日はうさぎさんのようち園のおとまり会です。

うさぎさんと、くまさん、さるさん、ぶたさん、それにひつじさんで行きます。

一緒に行く先生は、・・・・・（略）

・解答用紙（例）

②

絵の中からしてはいけないことをしている人物を見つけて ○ をつけていく問題です。

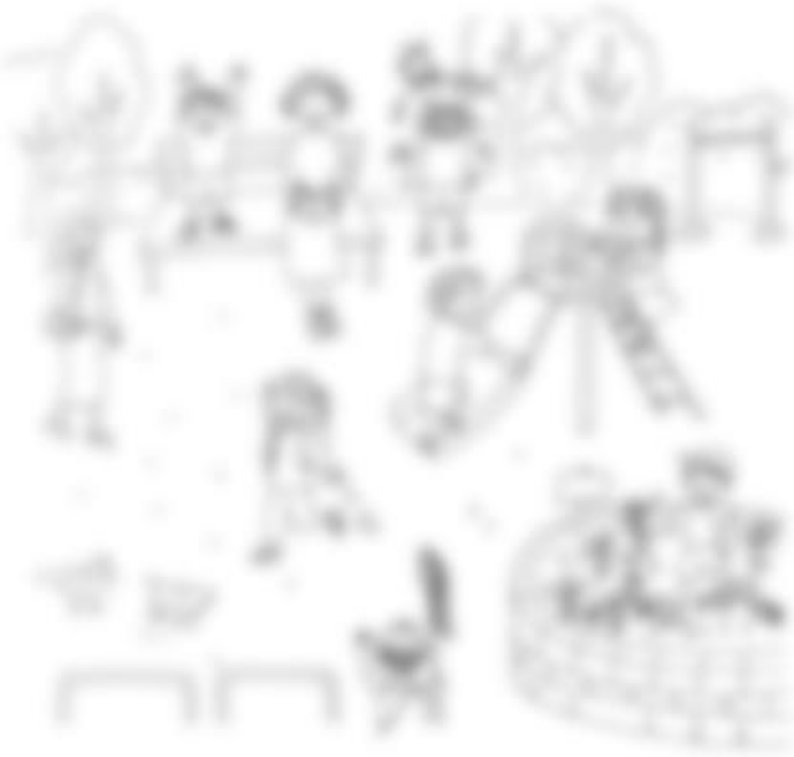

ペーパー ①れんしゅうHP

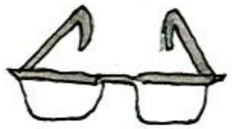

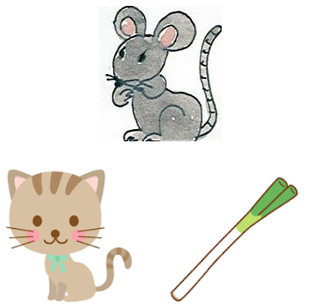

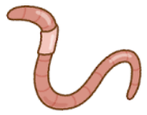

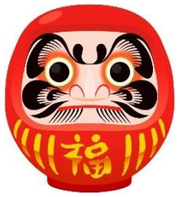

４つからひとつを選ぶ

４つからひとつを選ぶ

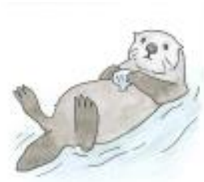

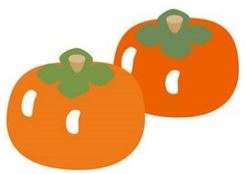

４つからひとつを選ぶ

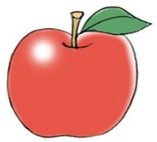

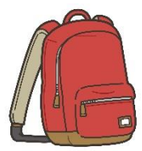

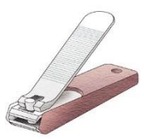

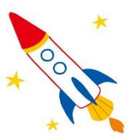

４つからひとつを選ぶ

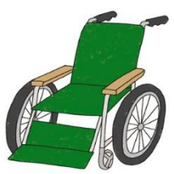

ペーパー　②れんしゅうHP

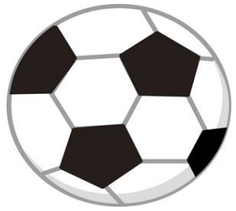

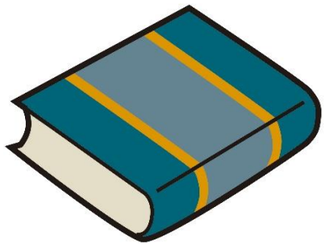

※　〇個と数える物を選ぶ問題です。

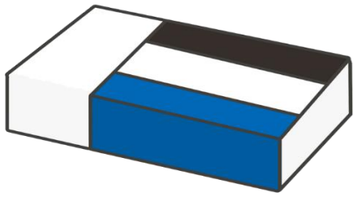

ペーパー　③れんしゅうHP

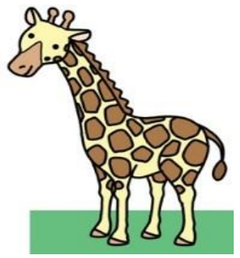

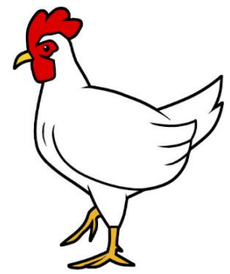

※　たまごから生まれる生き物を選ぶ問題です。

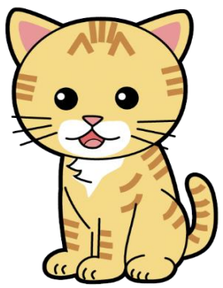

ペーパー ④れんしゅうHP

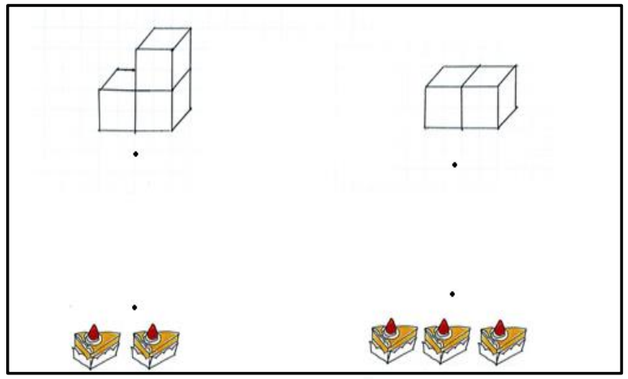

5つの問題を線で結びます。

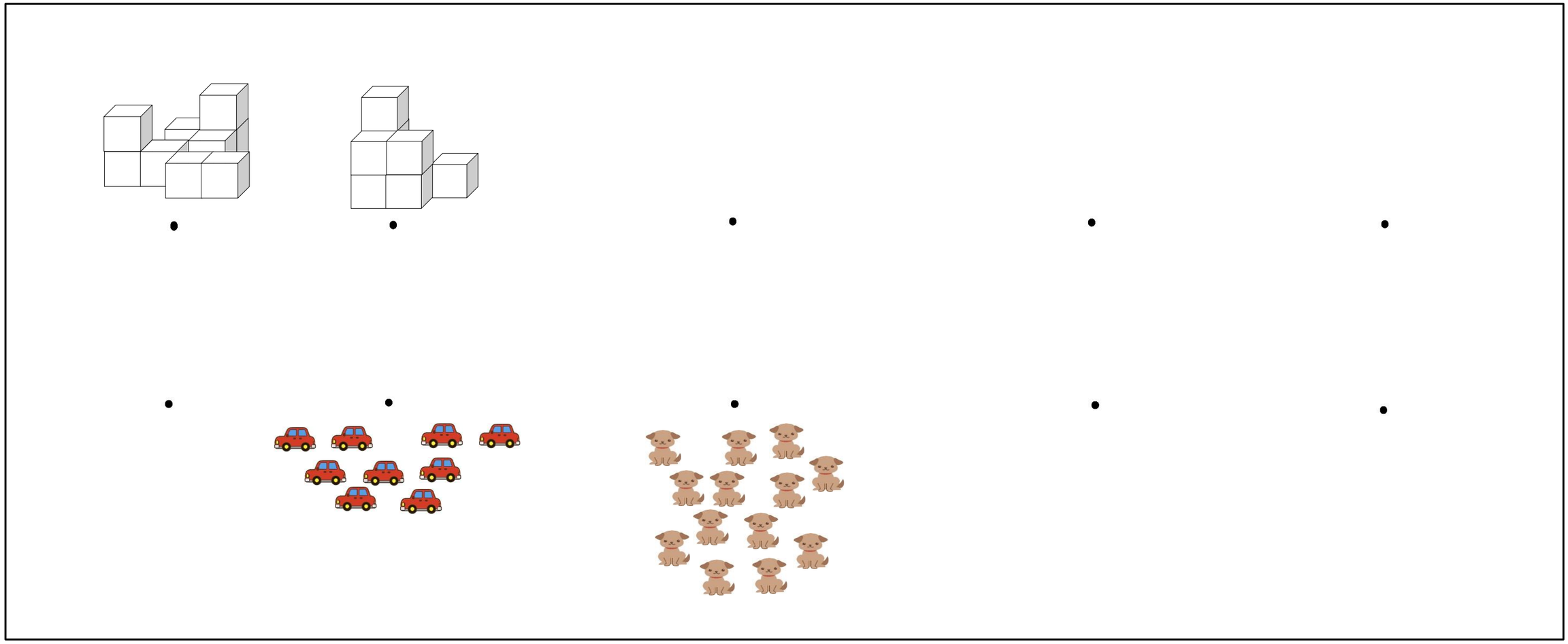

ペーパー　⑤ れんしゅうHP　　※使わない図形を選ぶ問題です。

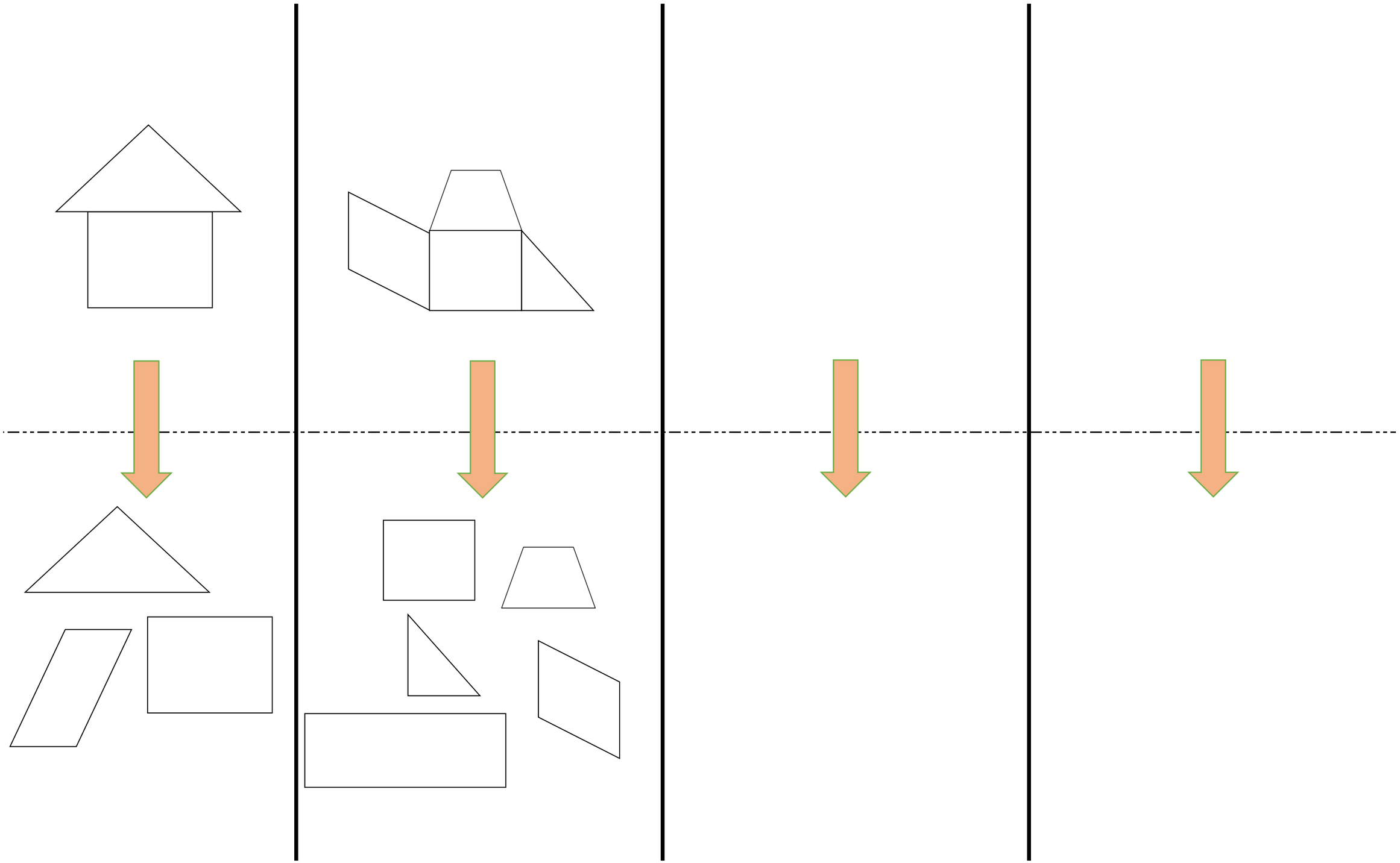

ペーパー ⑥れんしゅうHP　　※お手本の通りに、点と点を線で結ぶ問題です。

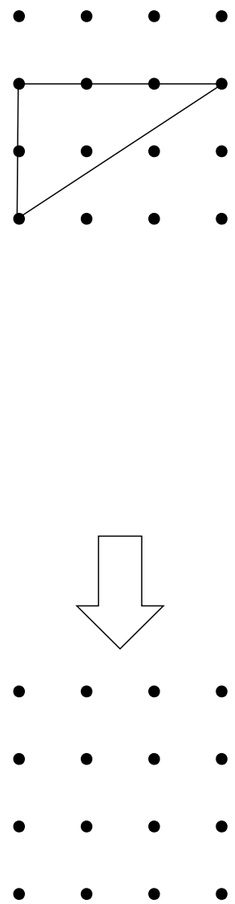

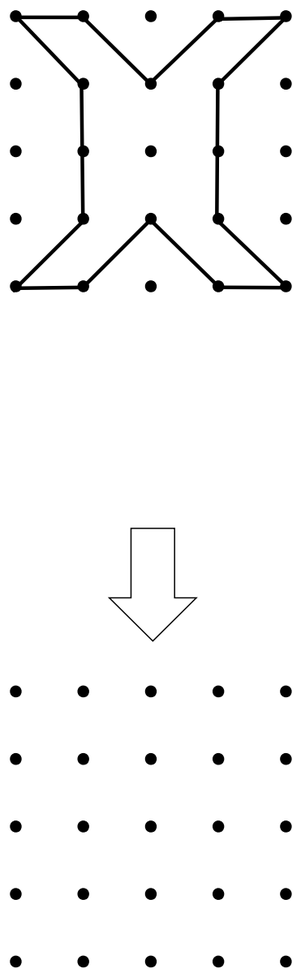

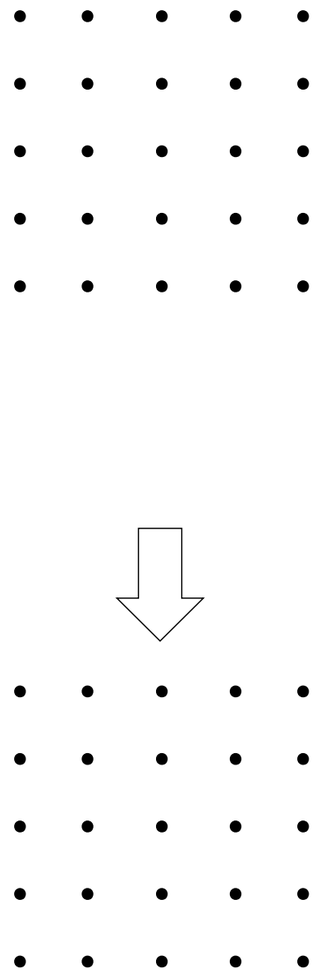

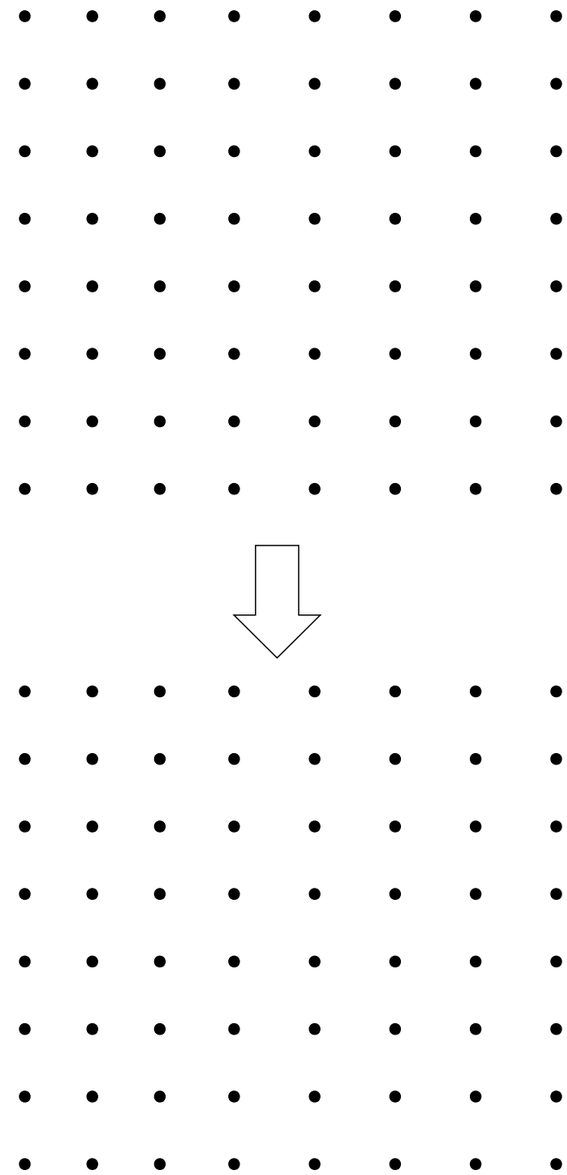